3. Schulaufgabe aus der Mathematik * Klasse 6b * 20.04.2016 * Gruppe A

Name: …….……..

1. Hans wirft 15-mal zwei Würfel und erhält dabei die in der Tabelle angegebenen Ergebnisse.

Nummer des Wurfs	1	2	3	4	5	6	7	8	9	10	11	12	13	14	15
Würfel 1	5	2	6	4	1	4	2	5	3	4	6	2	5	6	1
Würfel 2	2	1	3	6	1	2	3	4	2	3	6	5	1	5	1

a) Bestimme die absolute und die relative Häufigkeit dafür, dass die beiden Augenzahlen eines Wurfs sich um mehr als 2 unterscheiden.
b) Bestimme die absolute und die relative Häufigkeit dafür, dass die Summe der beiden Augenzahlen eines Wurfs genau 7 beträgt.

/ 3

/ 3

2. Die E-Jugend des TSV Haar spielt gegen die E-Jugend von Waldtrudering. 120 Zuschauer sehen das Spiel der beiden Mannschaften, wobei 25% der Zuschauer Jugendliche und 75% der Zuschauer Erwachsene sind. ⅜ der Zuschauer tragen einen Fan-Schal und 68 Erwachsene haben keinen Schal. Wie viele Jugendliche tragen einen Fan-Schal? Löse die Aufgabe mit einer Vier-Felder-Tafel.

/ 6

3.

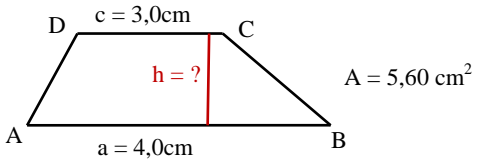

Im abgebildeten Trapez ABCD sind die beiden Seitenlängen a = 4,0cm und c = 3,0cm sowie der Flächeninhalt $A = 5{,}60\text{cm}^2$ bekannt. Berechne die Höhe h im Trapez.

(Zeichnung nicht maßstabsgetreu!)

/ 5

4.

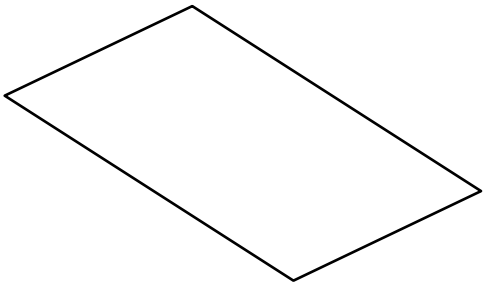

Der Flächeninhalt des abgebildeten Parallelogramms soll möglichst genau ermittelt werden.
Trage geeignete Strecken im Bild ein, miss die Länge dieser Strecken und berechne dann den Flächeninhalt.

/ 5

5. Berechne $7 \cdot 0{,}05 + 1{,}\overline{5} \cdot 5{,}4 - 6{,}3 : 3{,}6 =$

/ 5

6. a)

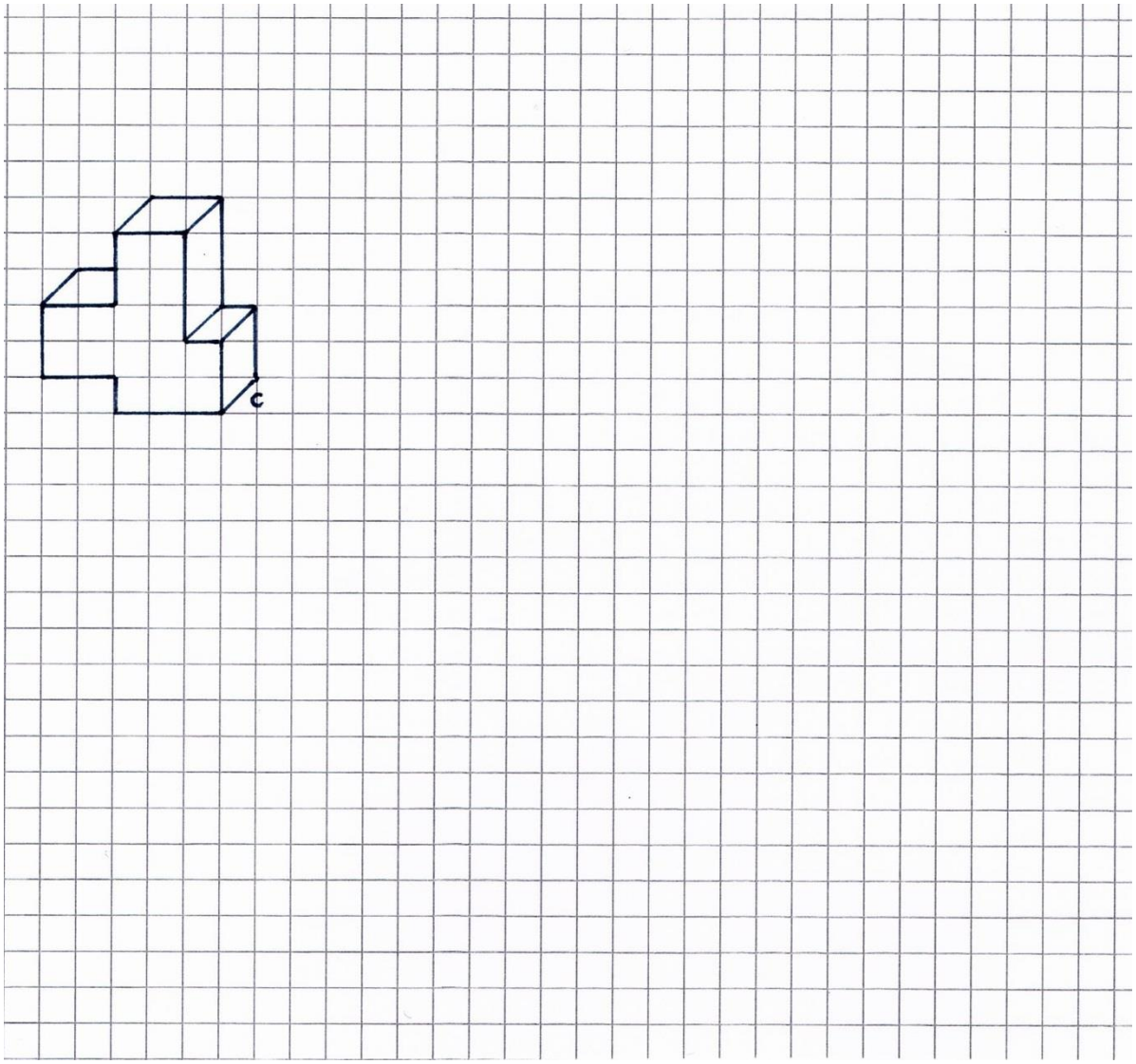

Zeichne zu dem abgebildeten Prisma (der „Tiefe“ c = 1,0cm) sauber und genau ein Netz. **/ 3**

   b) Berechne den Oberflächeninhalt des Prismas. **/ 4**

7.

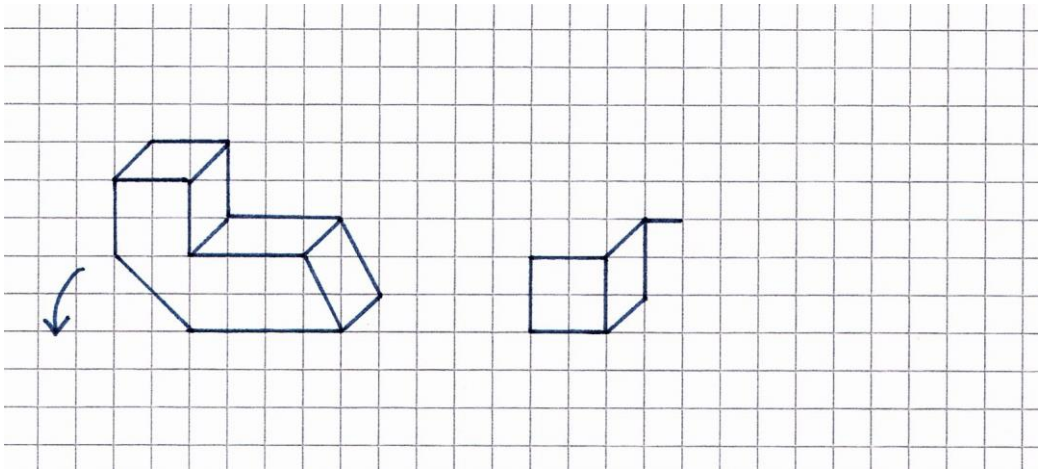

Das Schrägbild zeigt ein stehendes Prisma der „Tiefe“ c = 1,0cm.
   Das Prisma wird nach vorne umgelegt.
   Vervollständige das Schrägbild des umgelegten Prismas sauber und genau.

/ 4

Gutes Gelingen!
G.R.

Summe: / 38

3. Schulaufgabe aus der Mathematik * Klasse 6b * 20.04.2016 * Gruppe B

Name: …….……..

1. Hans wirft 15-mal zwei Würfel und erhält dabei die in der Tabelle angegebenen Ergebnisse.

Nummer des Wurfs	1	2	3	4	5	6	7	8	9	10	11	12	13	14	15
Würfel 1	2	3	6	5	2	3	4	2	3	6	5	4	5	1	1
Würfel 2	3	4	1	4	2	5	3	4	6	2	5	6	1	3	2

a) Bestimme die absolute und die relative Häufigkeit dafür, dass die beiden Augenzahlen eines Wurfs sich um mehr als 2 unterscheiden.
b) Bestimme die absolute und die relative Häufigkeit dafür, dass die Summe der beiden Augenzahlen eines Wurfs genau 7 beträgt.

/ 3

/ 3

2. Die E-Jugend des TSV Haar spielt gegen die E-Jugend von Waldtrudering. 160 Zuschauer sehen das Spiel der beiden Mannschaften, wobei 25% der Zuschauer Jugendliche und 75% der Zuschauer Erwachsene sind. ⅜ der Zuschauer tragen einen Fan-Schal und 94 Erwachsene haben keinen Schal. Wie viele Jugendliche tragen einen Fan-Schal? Löse die Aufgabe mit einer Vier-Felder-Tafel.

/ 6

3.

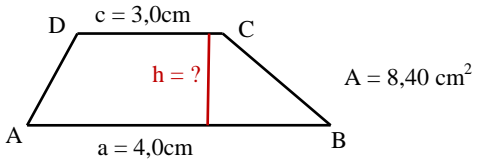

Im abgebildeten Trapez ABCD sind die beiden Seitenlängen a = 4,0cm und c = 3,0cm sowie der Flächeninhalt $A = 8{,}40\text{cm}^2$ bekannt. Berechne die Höhe h im Trapez.

(Zeichnung nicht maßstabsgetreu!)

/ 5

4.

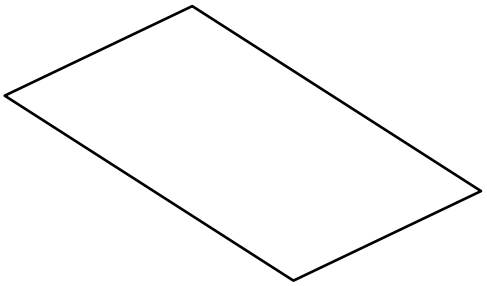

Der Flächeninhalt des abgebildeten Parallelogramms soll möglichst genau ermittelt werden.
Trage geeignete Strecken im Bild ein, miss die Länge dieser Strecken und berechne dann den Flächeninhalt.

/ 5

5. Berechne $5 \cdot 0{,}05 + 1{,}\overline{4} \cdot 4{,}5 - 6{,}3 : 3{,}6 =$

/ 5

6. a)

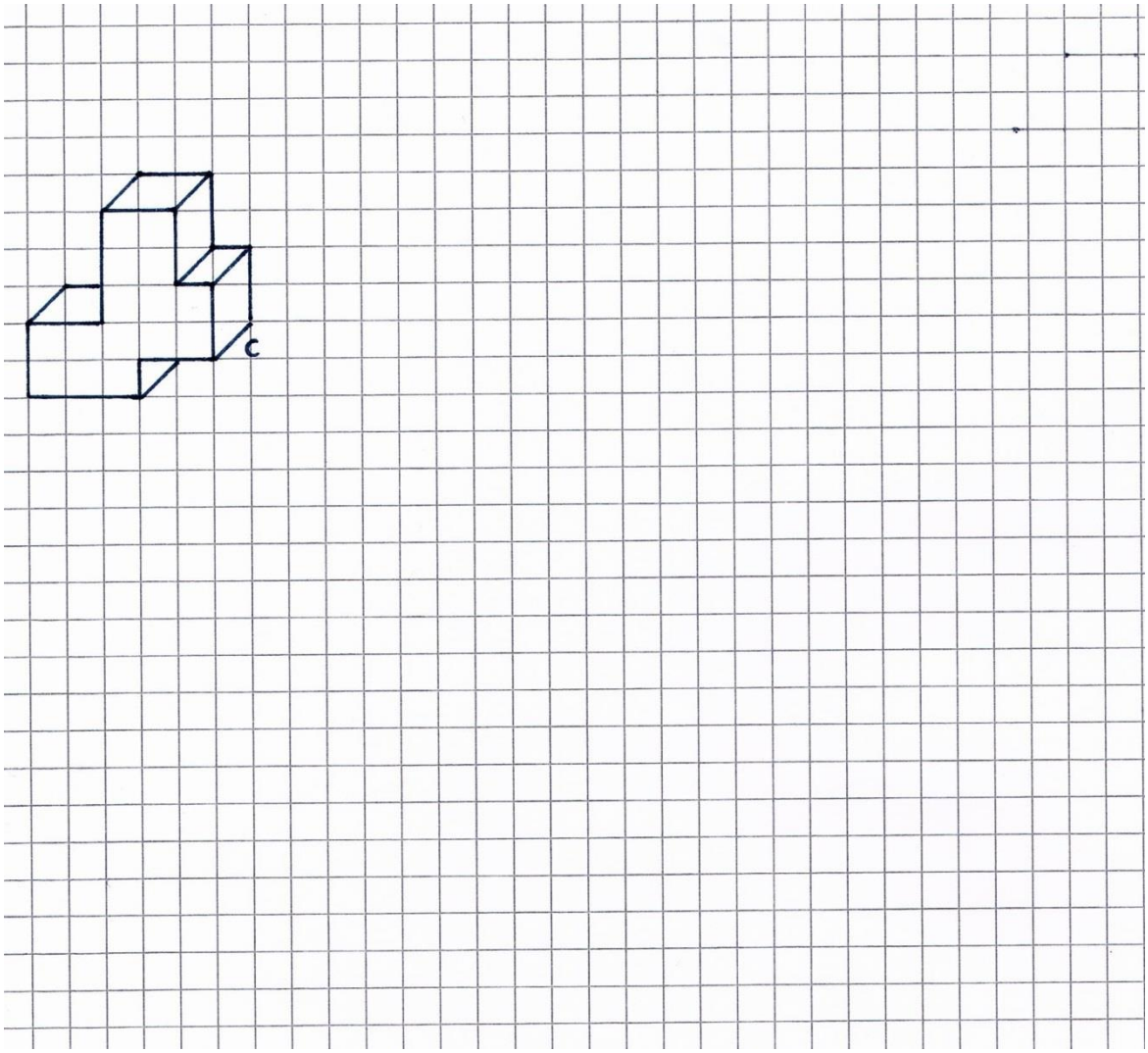

Zeichne zu dem abgebildeten Prisma (der „Tiefe“ c = 1,0cm) sauber und genau ein Netz. **/ 3**

   b) Berechne den Oberflächeninhalt des Prismas. **/ 4**

7.

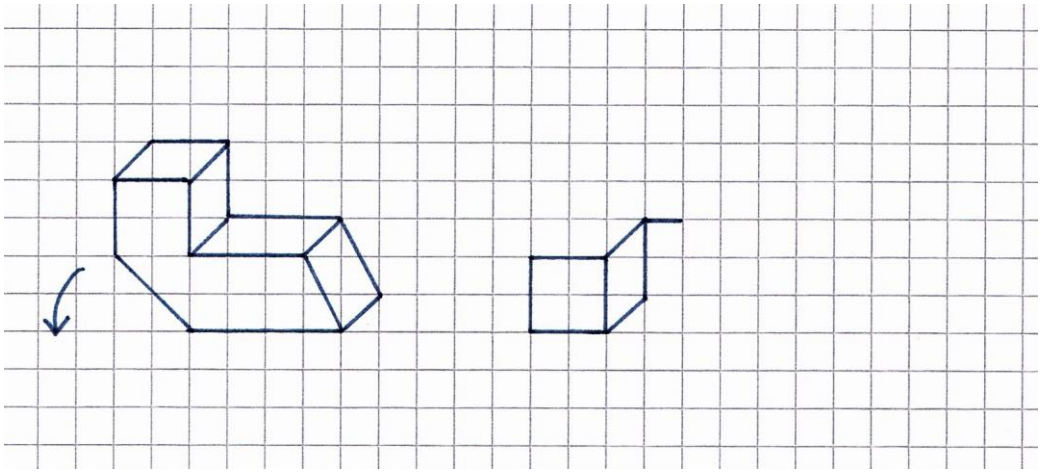

Das Schrägbild zeigt ein stehendes Prisma der „Tiefe“ c = 1,0cm.
   Das Prisma wird nach vorne umgelegt.
   Vervollständige das Schrägbild des umgelegten Prismas sauber und genau.

/ 4

Gutes Gelingen!
G.R.

Summe: / 38